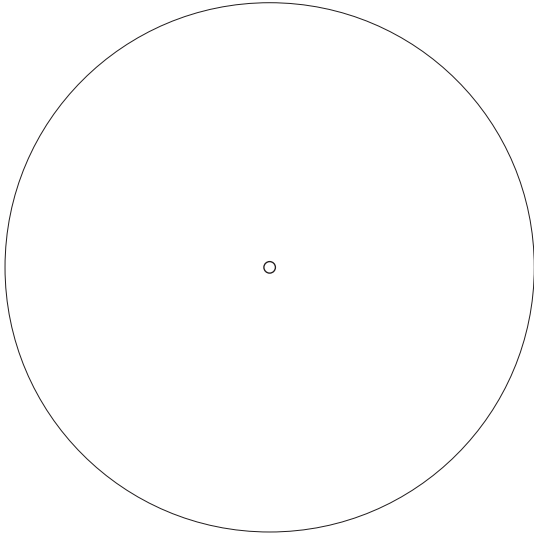
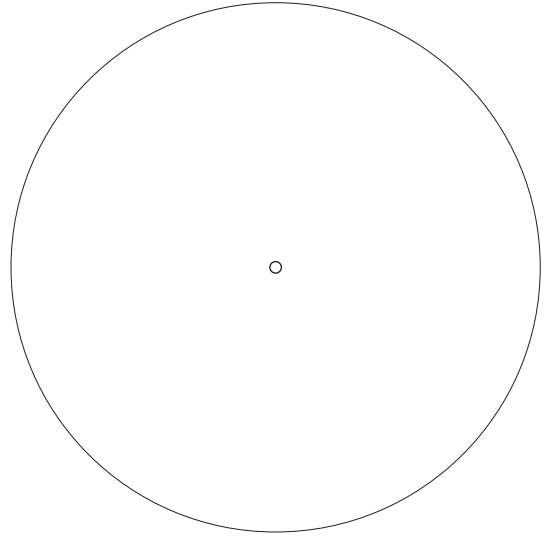



Dibuja un triángulo equilátero y un hexágono regular inscritos en la circunferencia.



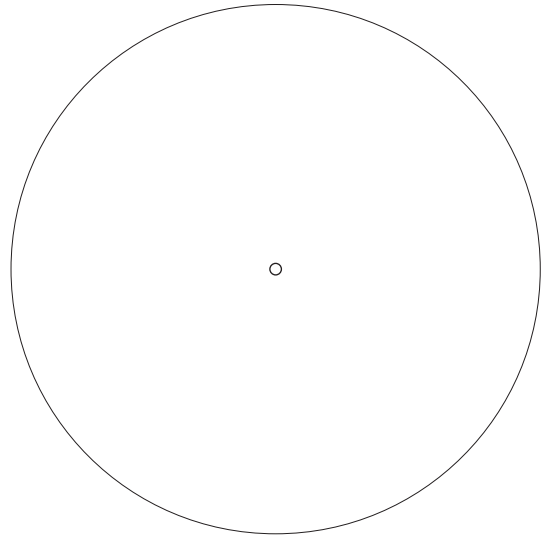
Dibuja un cuadrado y un octógono regular inscritos en la circunferencia.



Dibuja un pentágono regular inscrito en la circunferencia.



Dibuja un heptágono regular inscrito en la circunferencia.



Dibuja un polígono regular de once lados inscrito en la circunferencia.

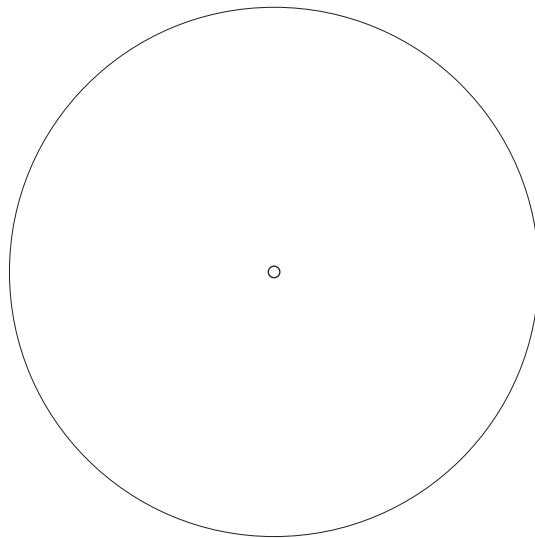


Lámina: 9	Apellidos, nombre:	Grupo: N°:	Calificación:
Fecha:			
Escala:	Centro:	Polígonos regulares inscritos	